Czego brakuje?
Dokończ rytm matematyczny obrazkami z ramki.

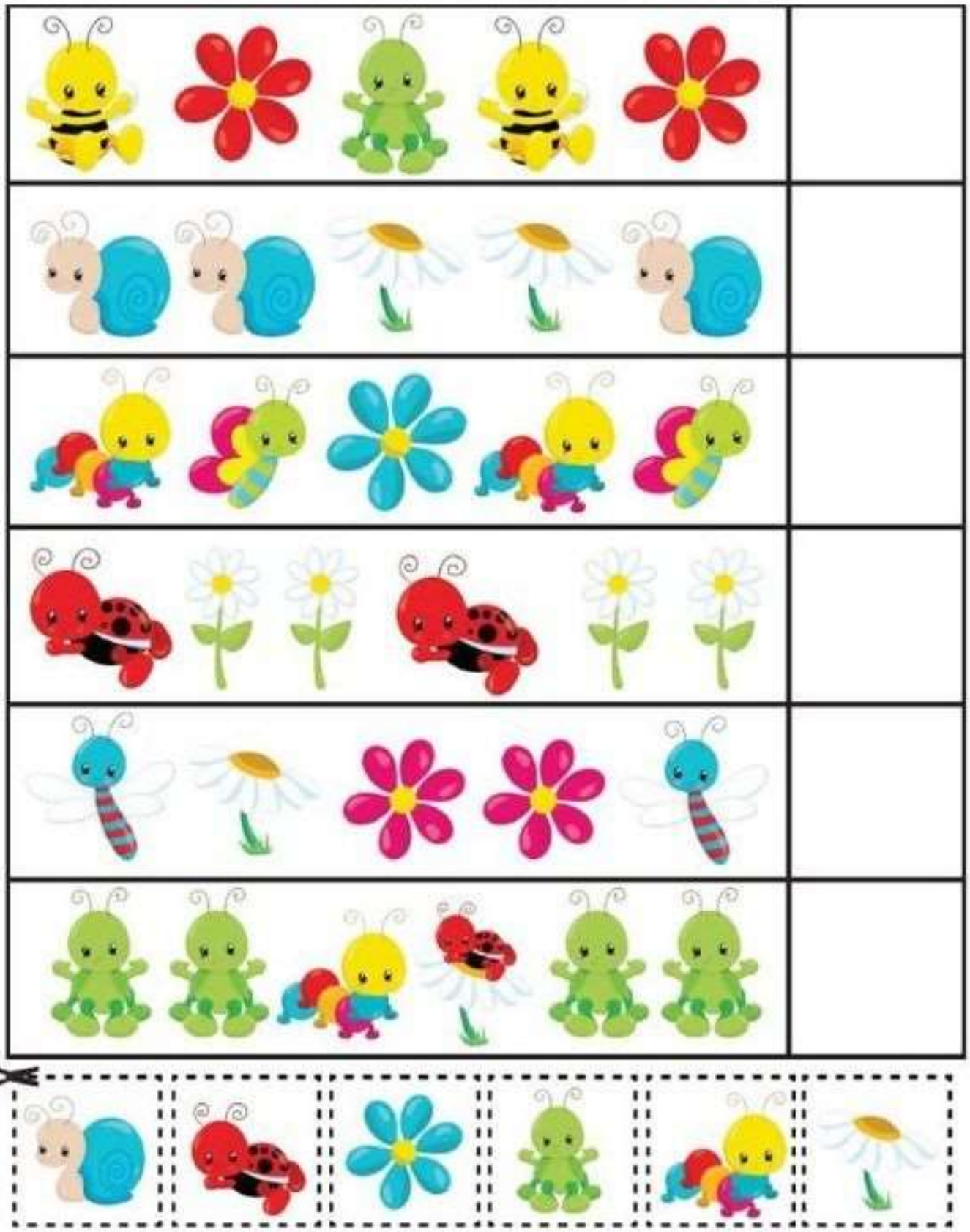